Domino Puzzle

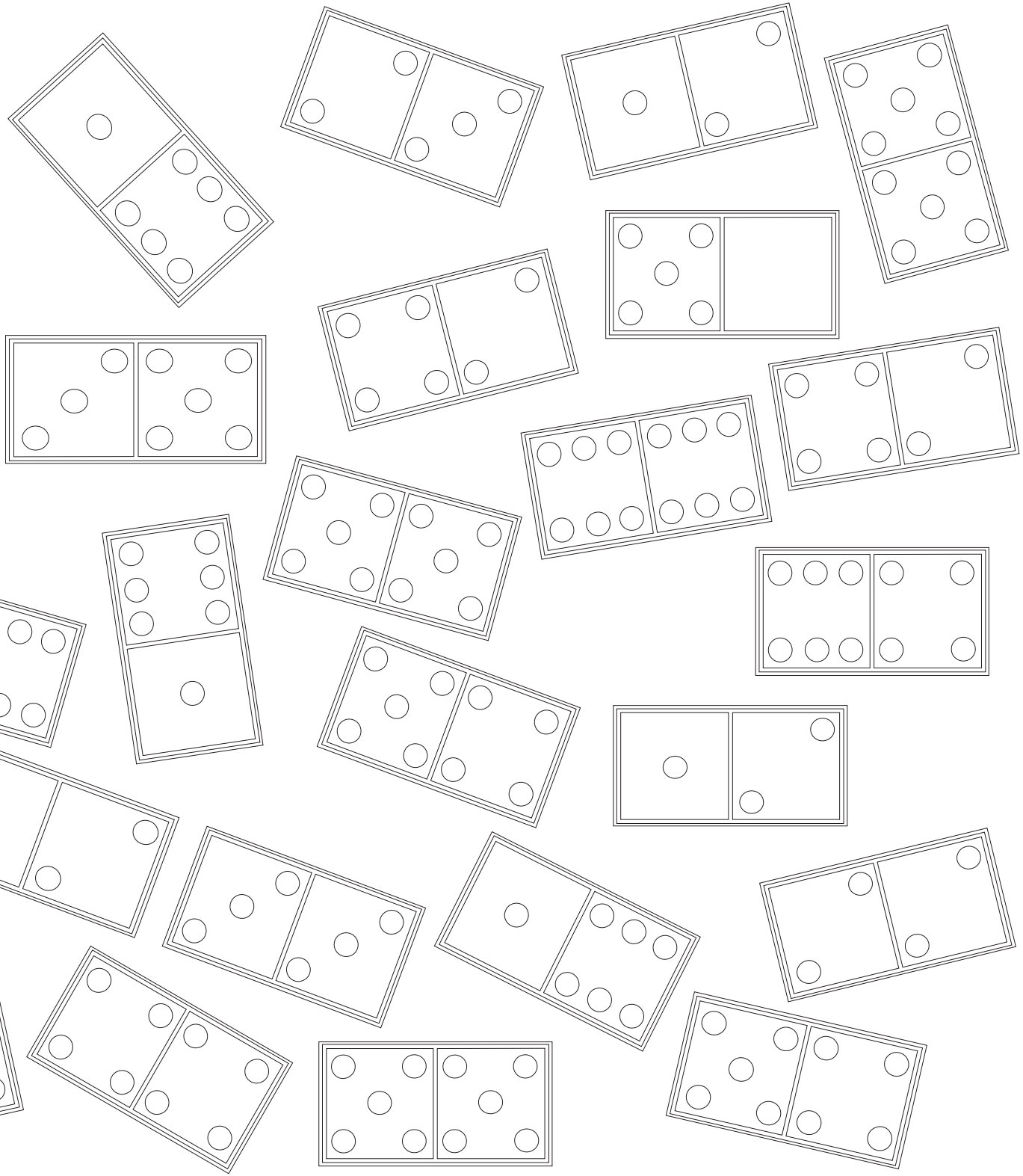

Lege die Dominosteine so auf den Plan (in das Gitter), dass die Augenzahlen mit den Zahlen, auf denen sie liegen, übereinstimmen.

Die Dominosteine dürfen waagerecht und senkrecht aufgelegt werden.

2	3	1	2	4	2	1
5	1	4	5	0	3	6
4	5	6	6	6	5	1
1	0	5	5	6	1	2
1	1	3	3	5	5	2
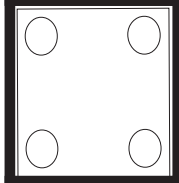	5	4	1	6	1	2
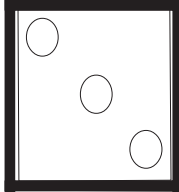	4	4	1	6	2	0
4	2	5	5	6	4	1

Domino Puzzle

Lege die Dominosteine so auf den Plan (in das Gitter), dass die Augenzahlen mit den Zahlen, auf denen sie liegen, übereinstimmen.

Die Dominosteine dürfen waagerecht und senkrecht aufgelegt werden.

Lösung

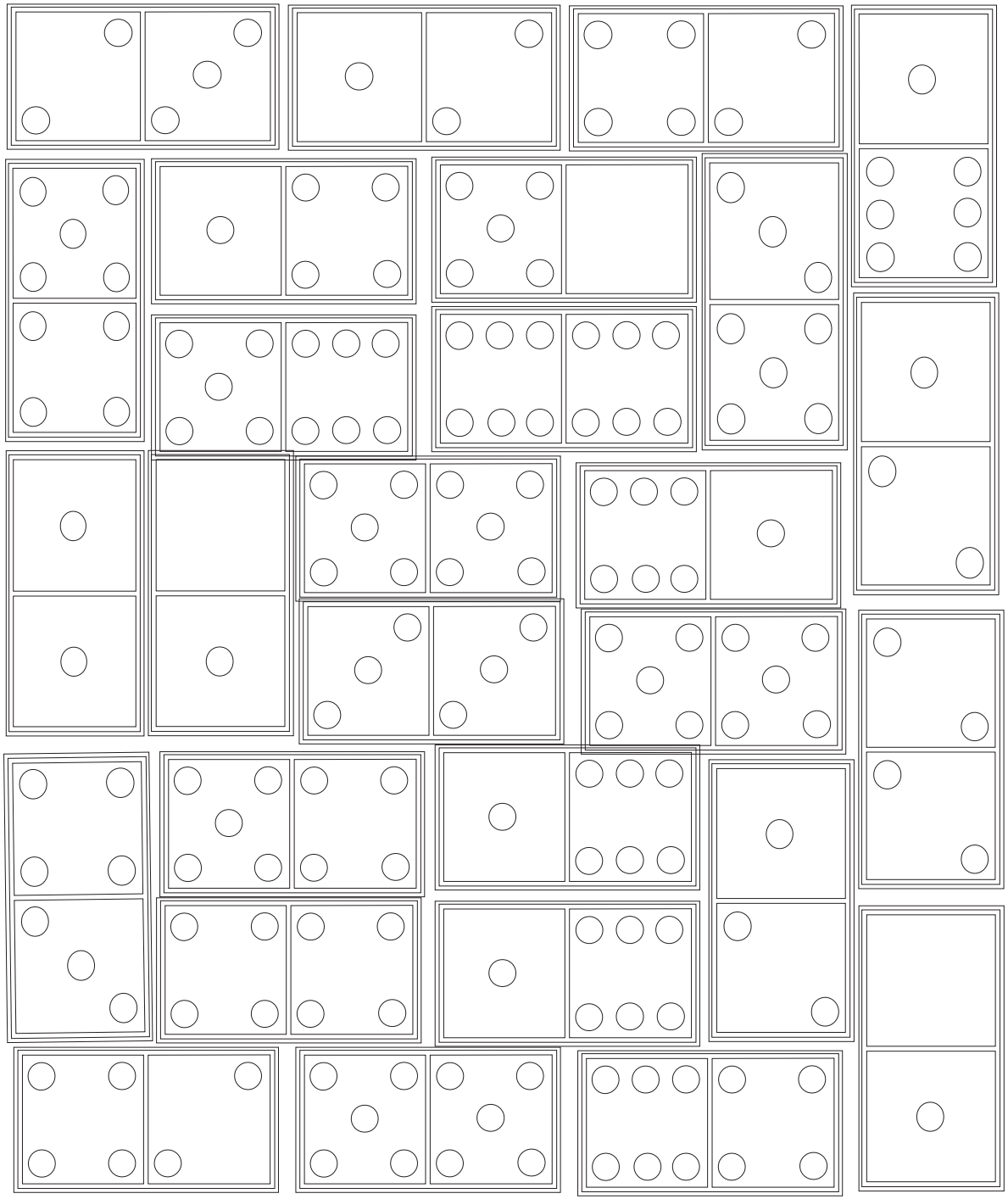